Learning Resources

hand2mind

Запиши вираз множення та його розв'язання для кожного зображення

1. 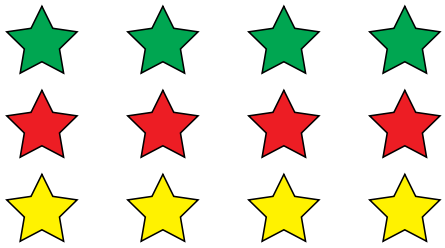

_____ x _____ = _____

2. 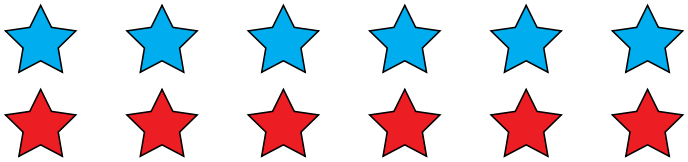

_____ x _____ = _____

3. 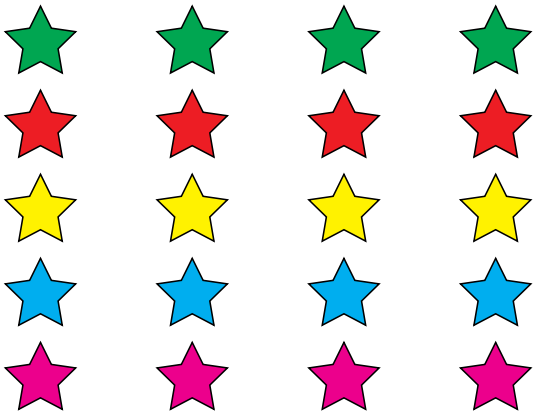

_____ x _____ = _____

4. 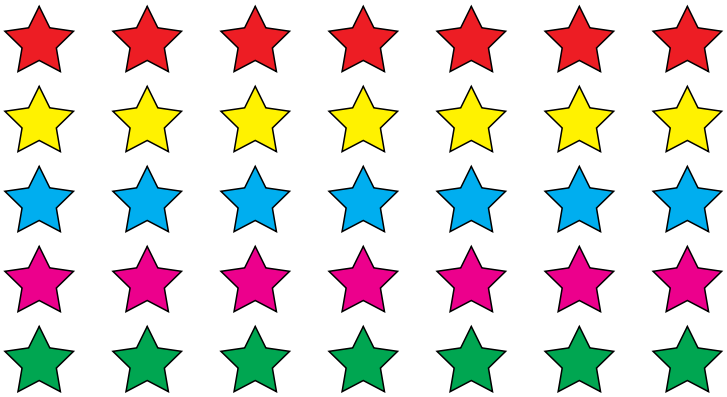

_____ x _____ = _____

© hand2mind, Inc.