СКІЛЬКИ КОЛЮЧОК МАЄ ЇЖАК? НАПИШИ КІЛЬКІСТЬ ШИПІВ У КОЖНОГО ЇЖАКА.

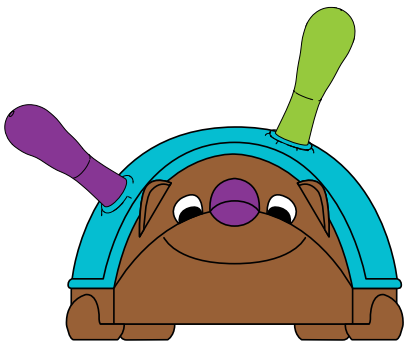

_____

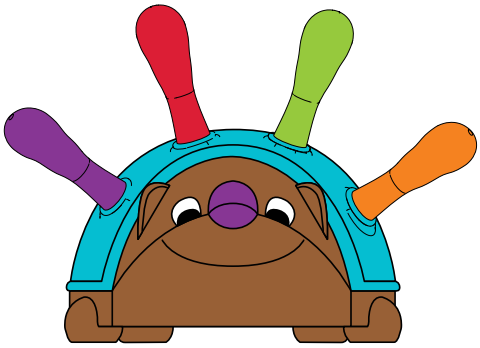

_____

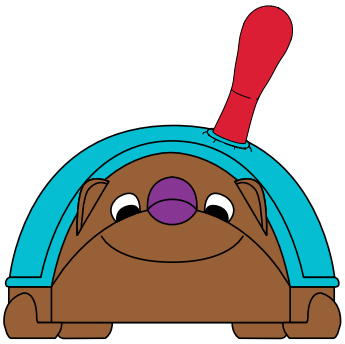

_____

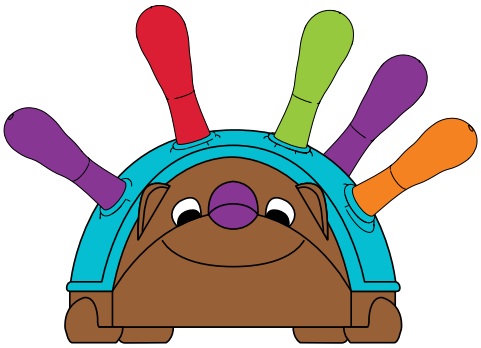

_____

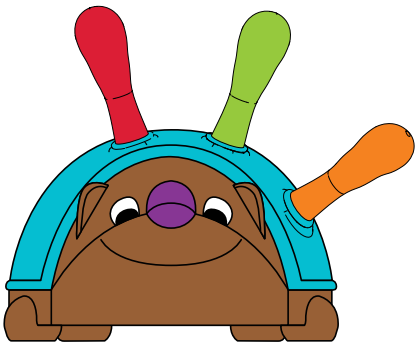

_____

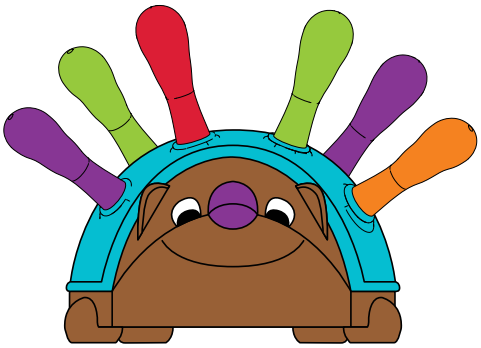

_____

УПОРЯДКУЙ ЧИСЛА ВІД НАЙМЕНШОГО ДО НАЙБІЛЬШОГО

_____ _____ _____ _____ _____ _____

© Learning Resources Ltd.